SISTEMA NUMÉRICO ¨M¨

1º ESO

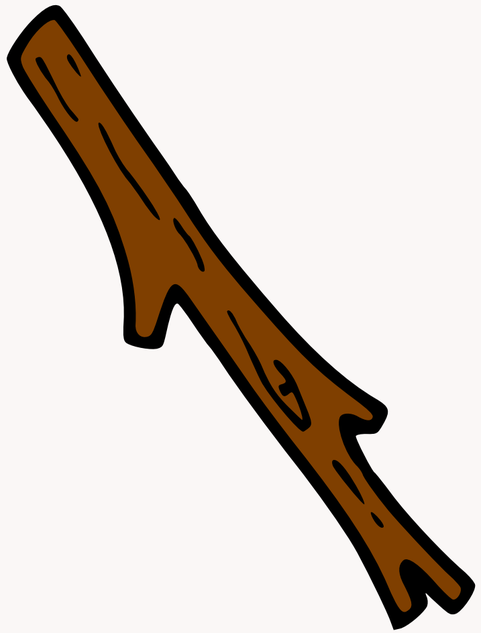

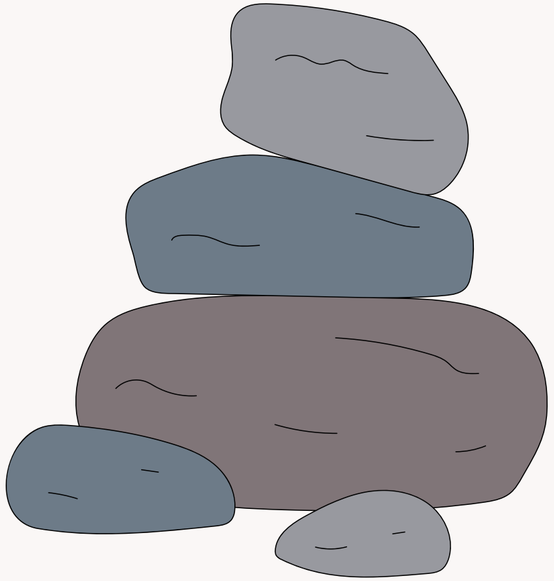

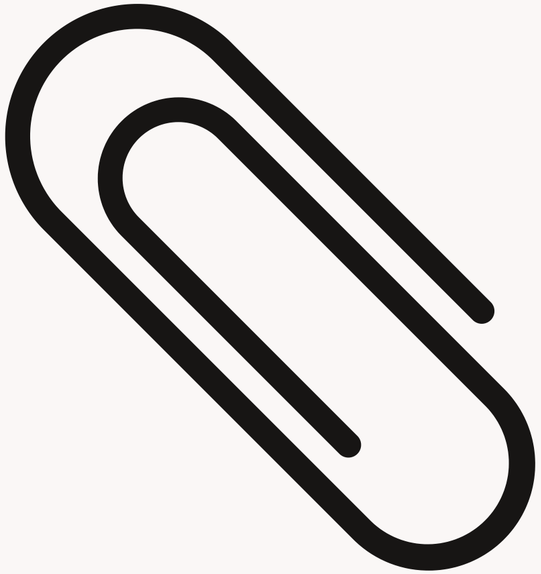

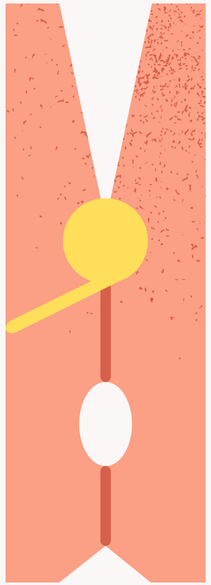

BLOG: LAS MATES DE MARIEL

EN MI VISITA A MARRUECOS ENCONTRÉ UNA TIENDA UN POCO EXTRAÑA... OS CUENTO POR QUÉ

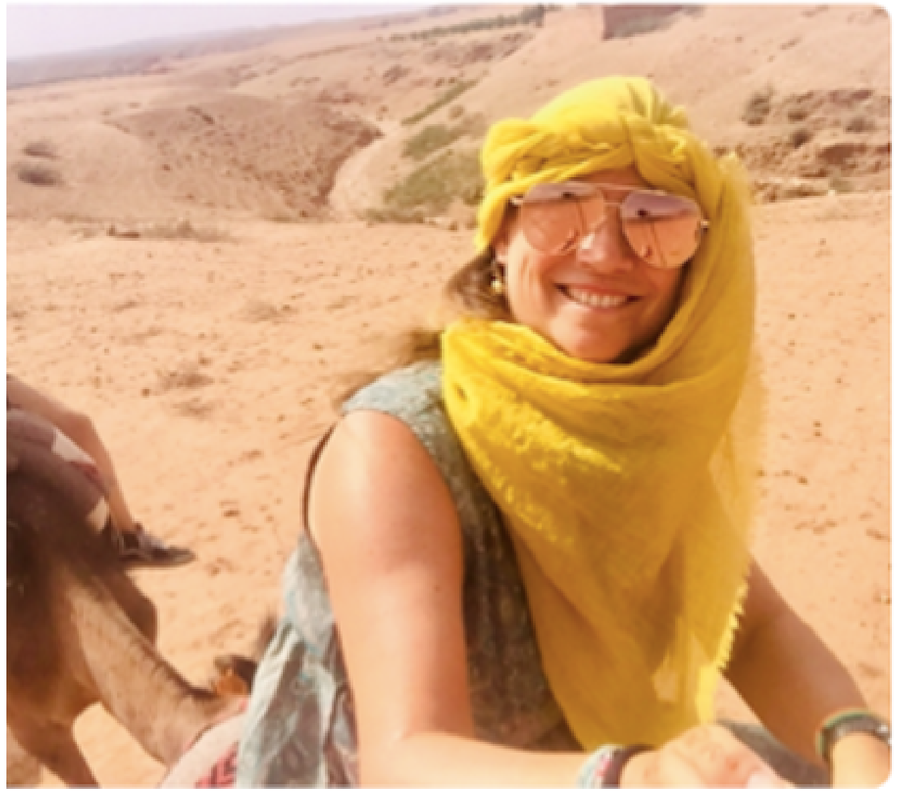

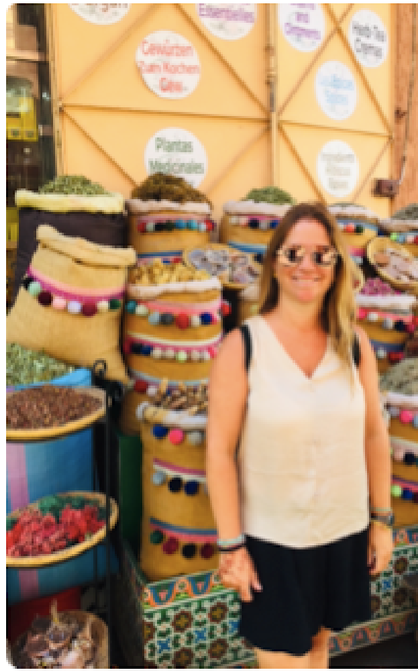

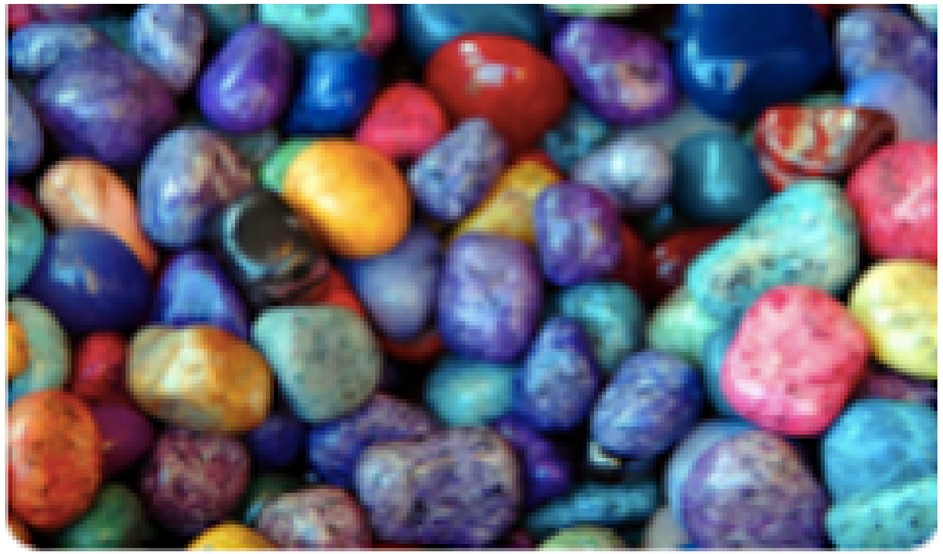

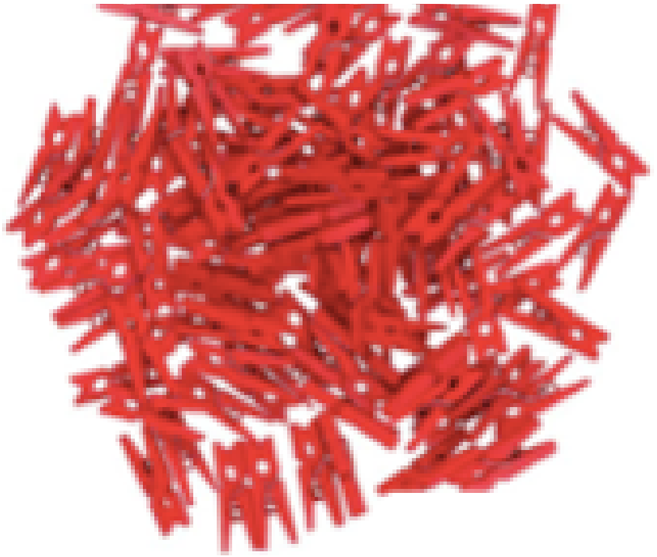

LOS PRECIOS ESTABAN EN OTRO ¨IDIOMA¨. ESTAS ERAN LAS MONEDAS

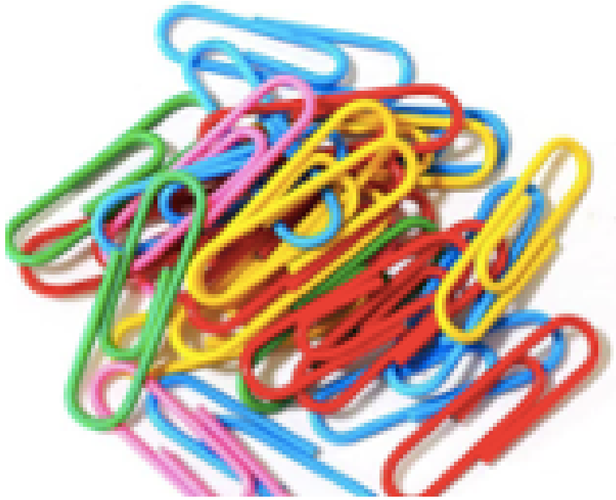

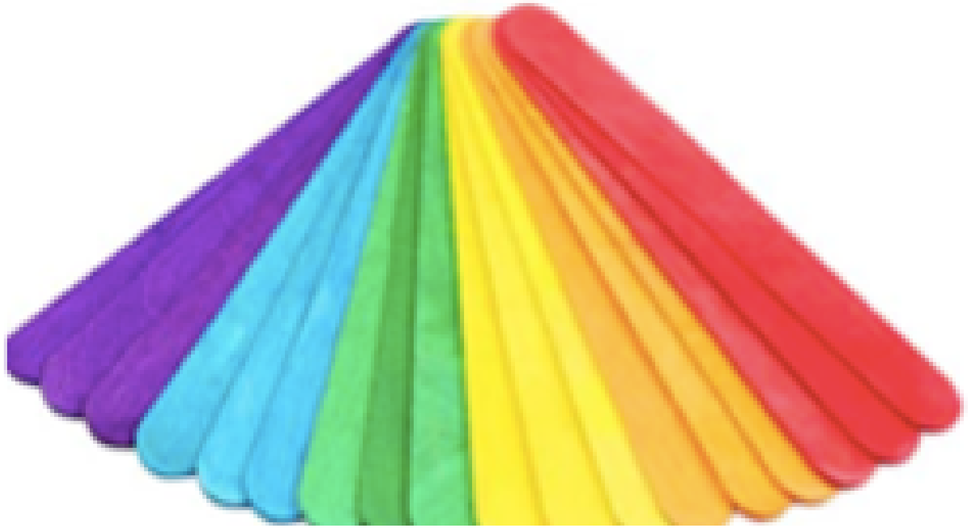

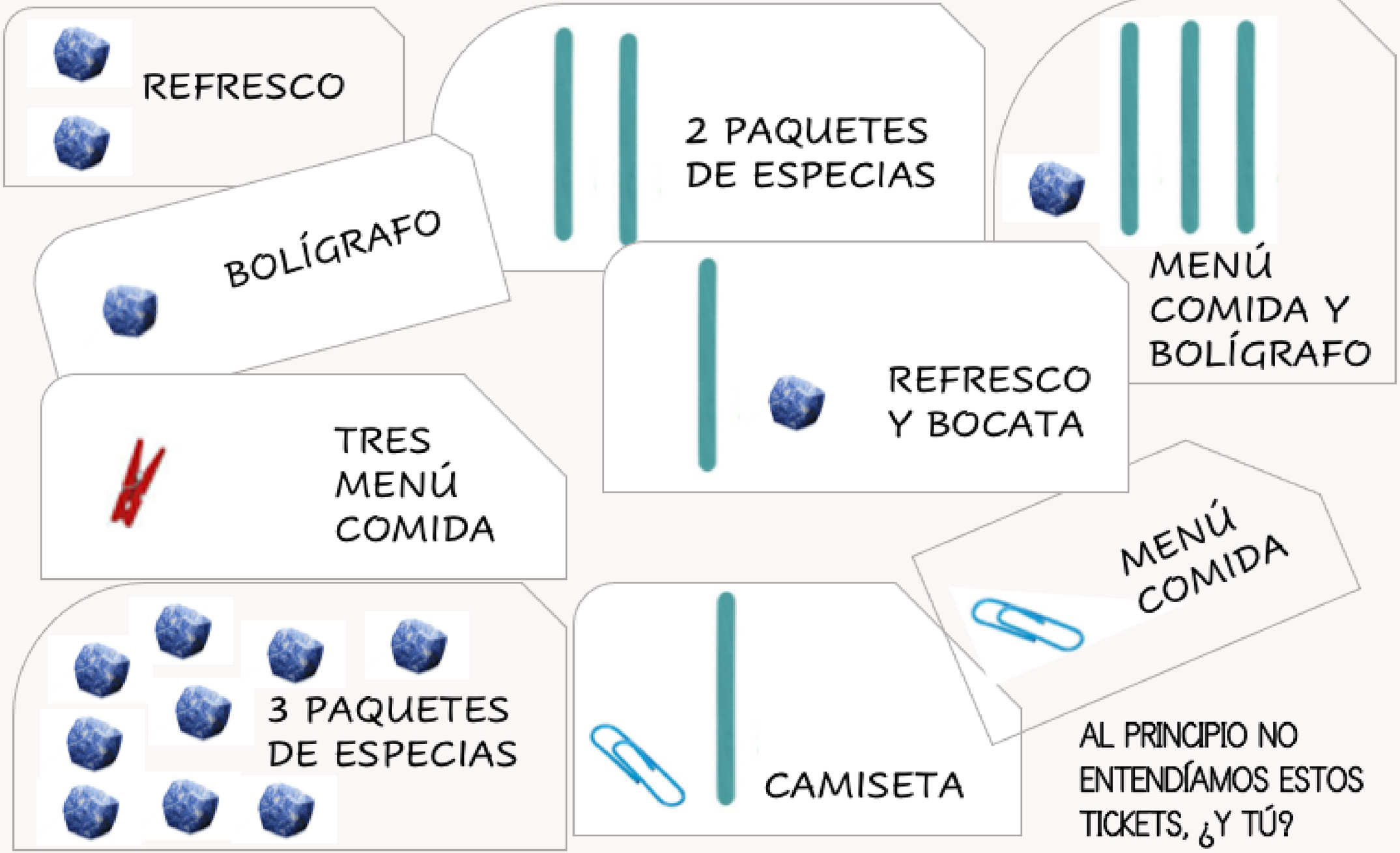

COMIDA, REGALITOS,...TIPO BAZAR. ESTOS SON LOS TICKETS DE ALGUNAS COMPRAS. HABÍA OTROS SÍMBOLOS RAROS PERO ERAN DE COSAS MUCHO MÁS CARAS QUE NO COMPRAMOS NINGUNO

AL PRINCIPIO NO ENTENDÍAMOS ESTOS TICKETS, ¿Y TÚ?

DESPUÉS DE MUCHO PENSAR DESCUBBRIMOS QUE...

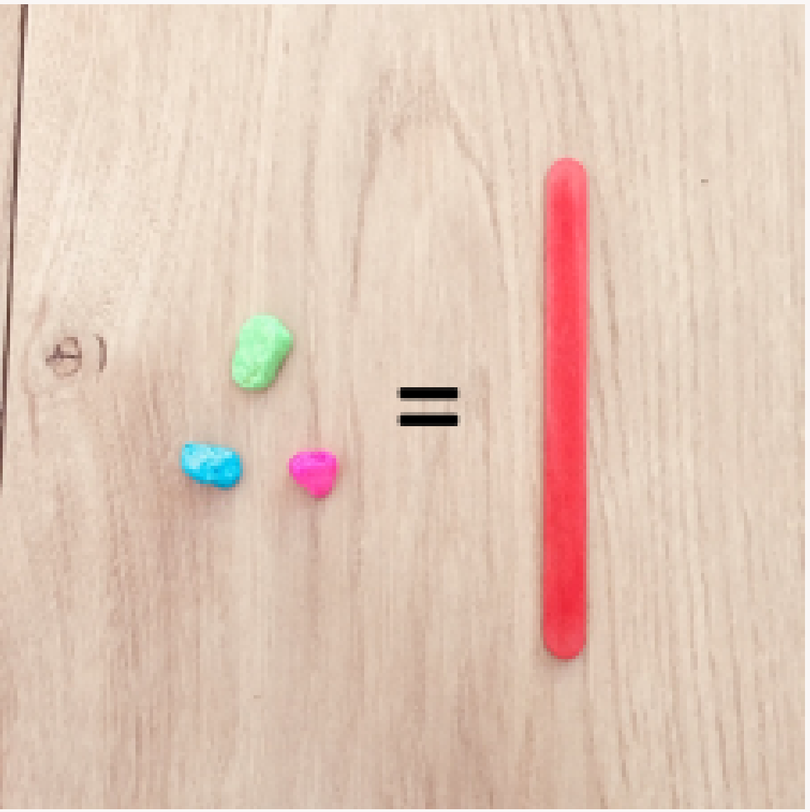

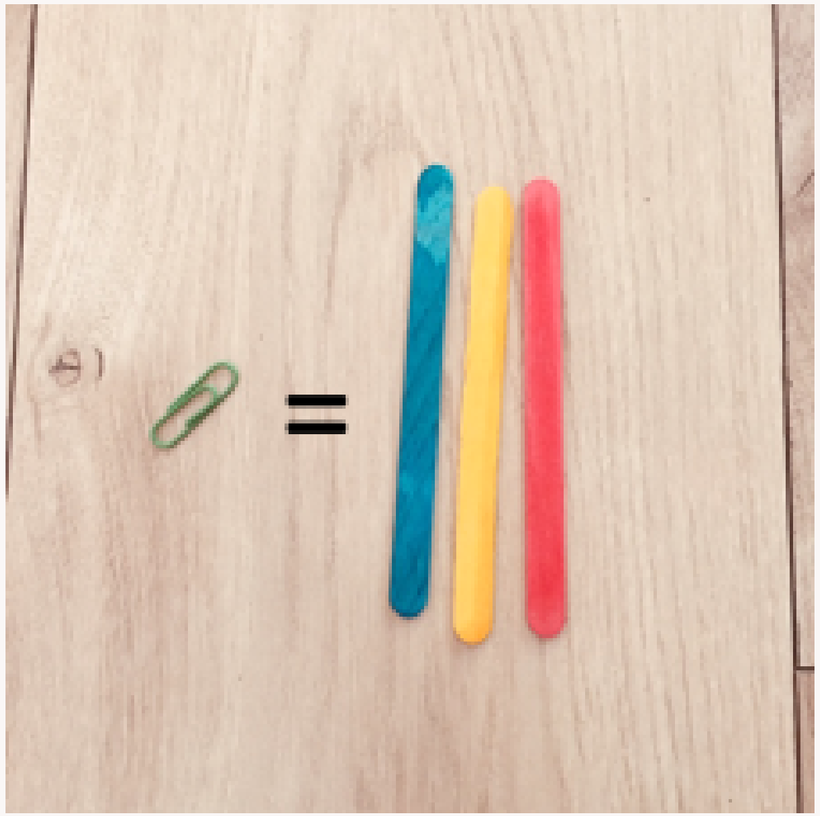

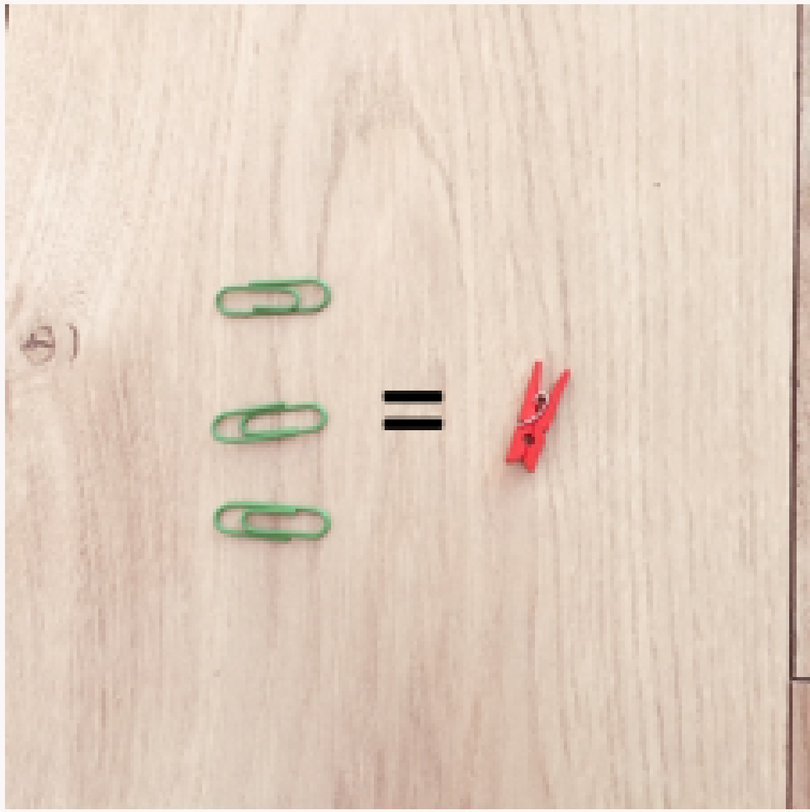

¿CUÁNTAS PIEDRAS TENDRÍA?

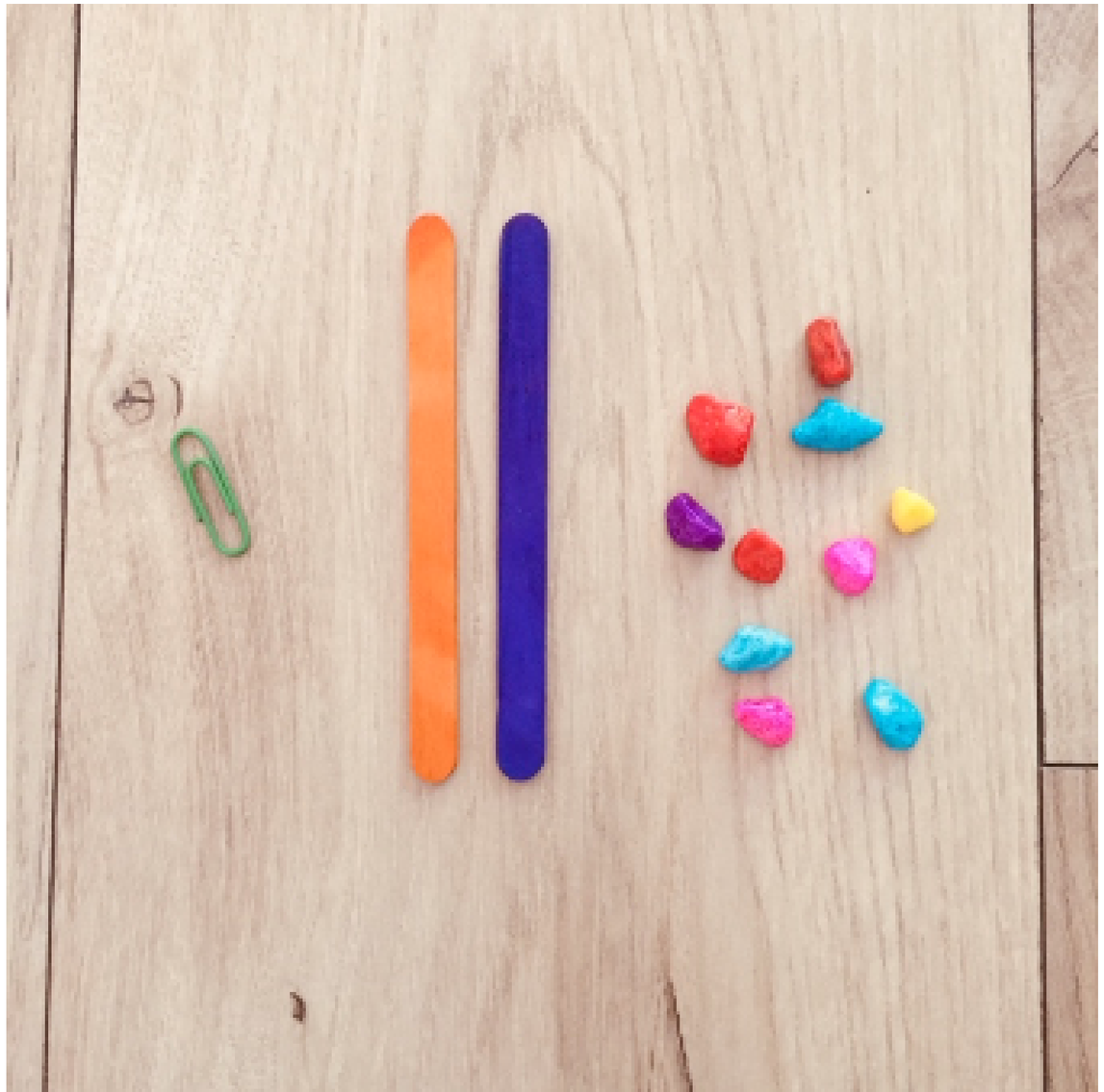

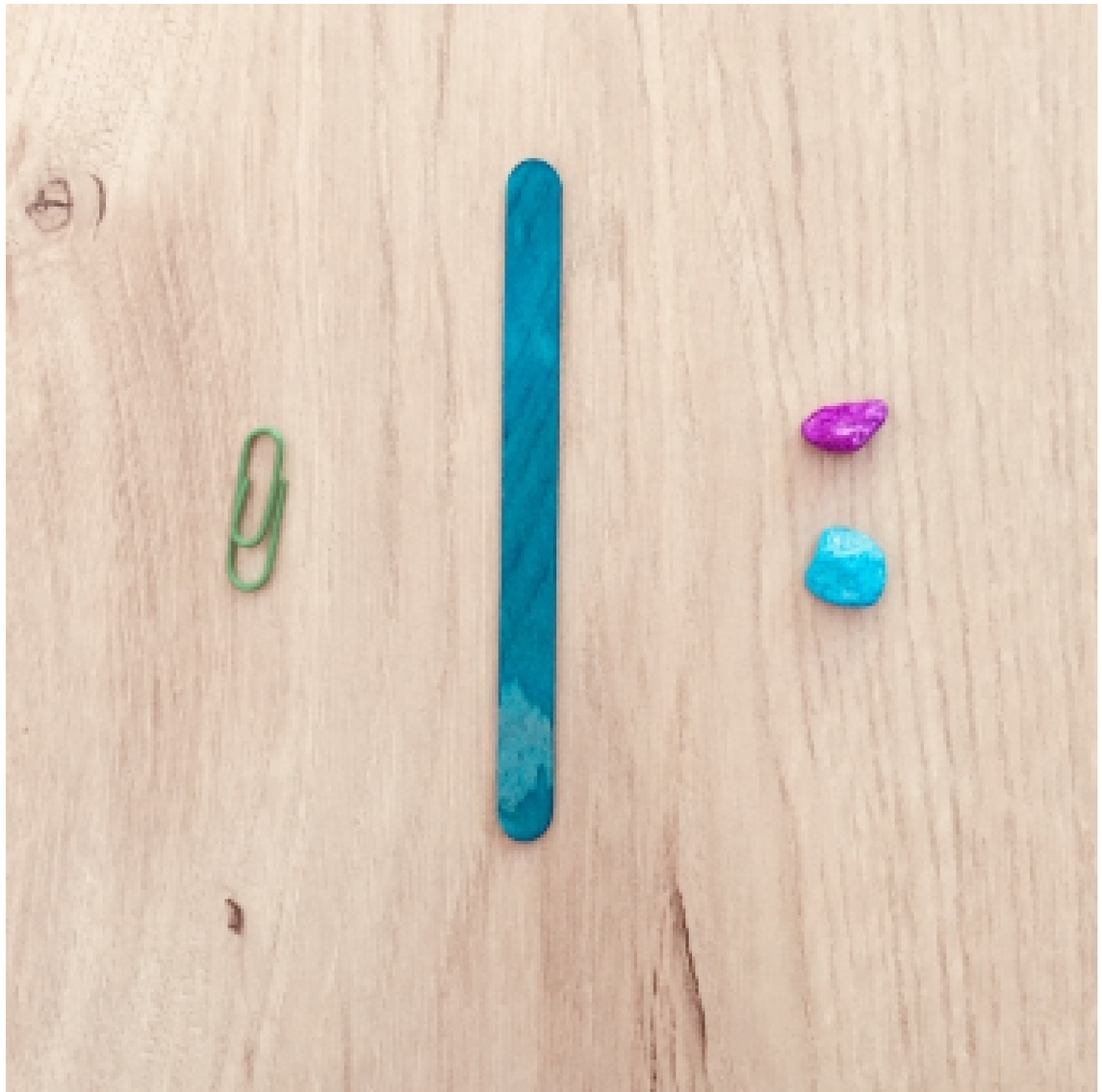

¿DE CUÁNTAS FORMAS PUEDES EXPRESAR ESTAS CANTIDADES?

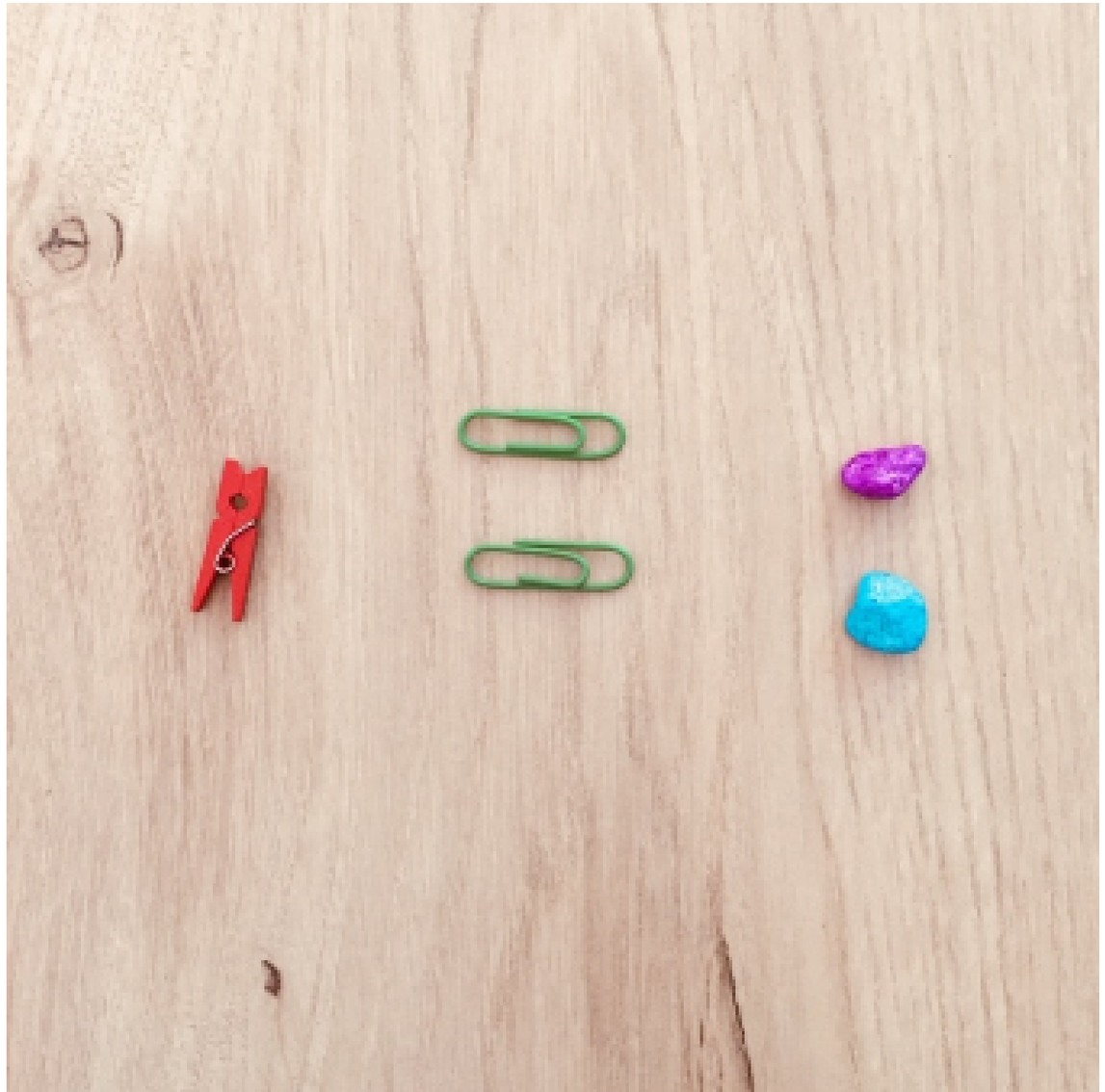

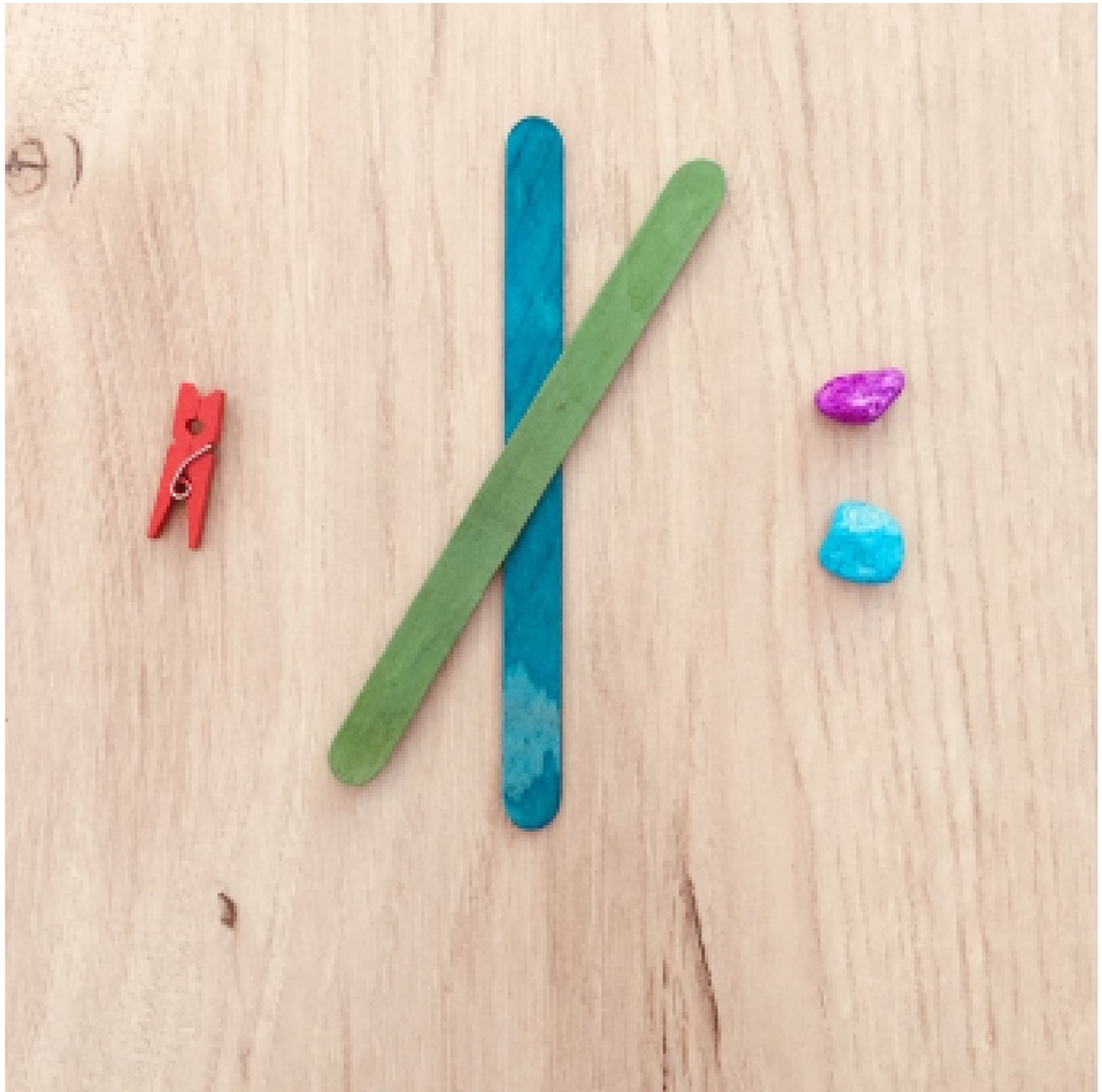

¿CÓMO SE SUMARÍAN CANTIDADES CON ESTE NUEVO SISTEMA?

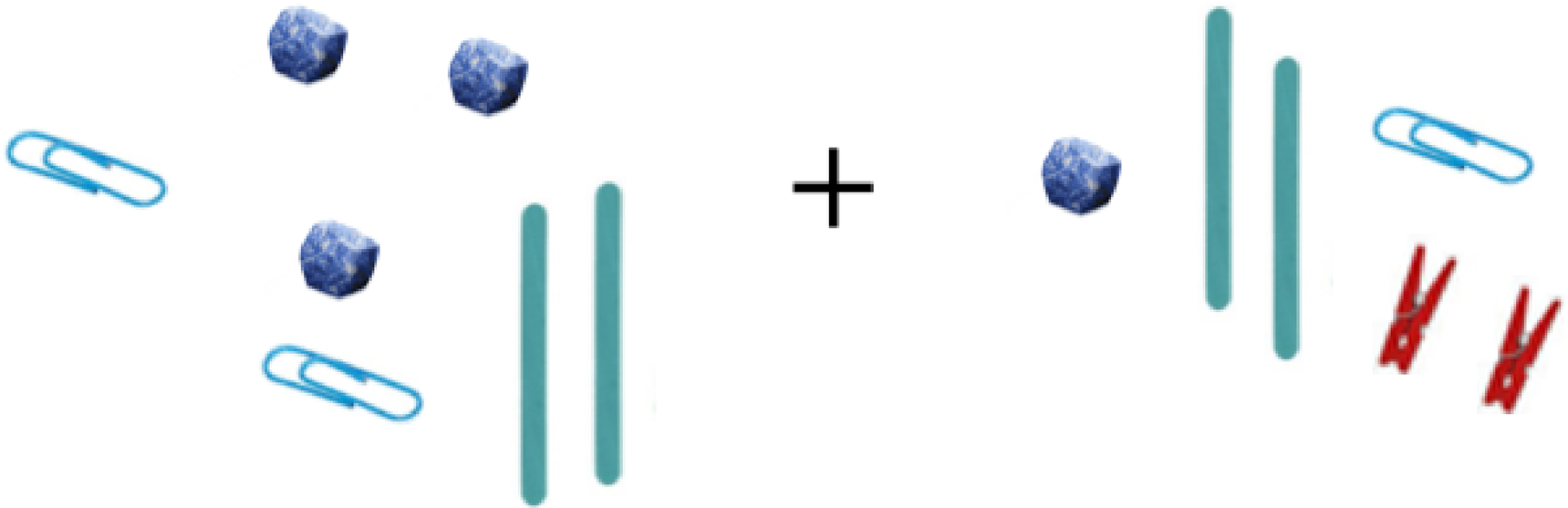

Y SI QUISIÉRAMOS TENER EL MÍNIMO NÚMERO DE OBJETOS, ¿CÓMO LO EXPRESARÍAMOS?

FÍJATE AHORA COMO VAMOS A EXPRESAR LOS PRECIOS

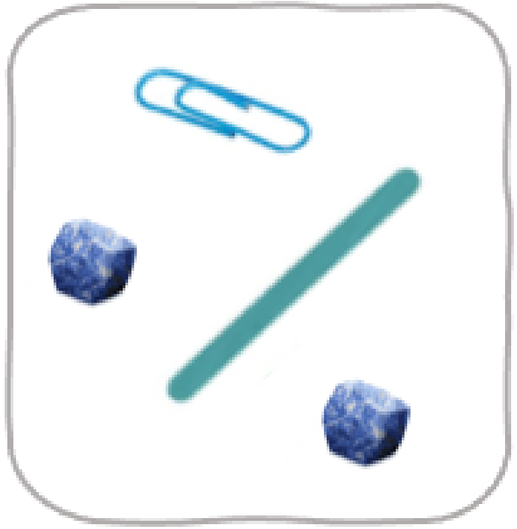

PIEDRAS	PALOS.	CLIPS.	PINZAS
2	1.	1.	0

$=0112_{M)}$

$=112_{M)}$

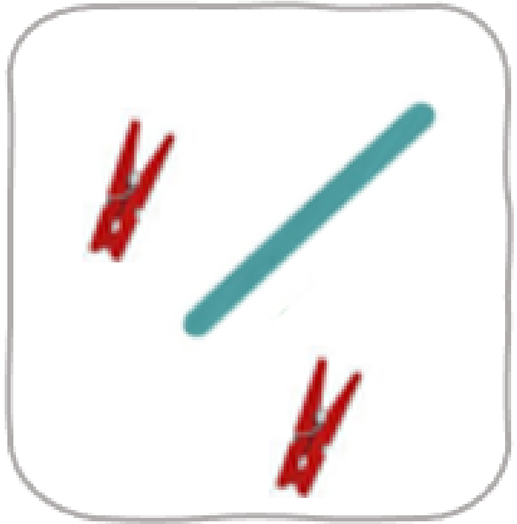

PIEDRAS	PALOS.	CLIPS.	PINZAS

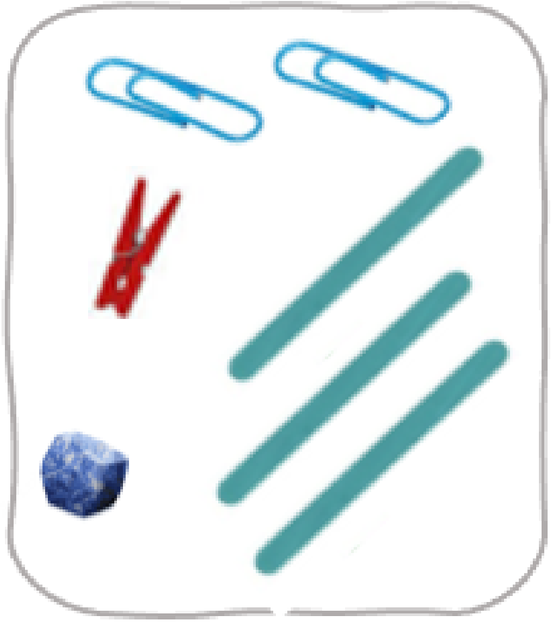

PIEDRAS PALOS. CLIPS. PINZAS

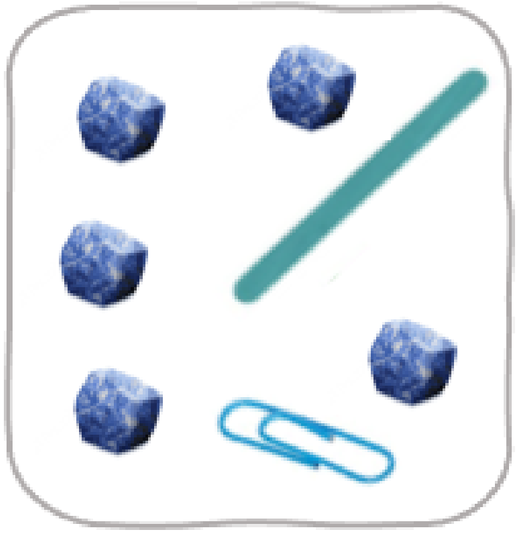

PIEDRAS PALOS. CLIPS. PINZAS

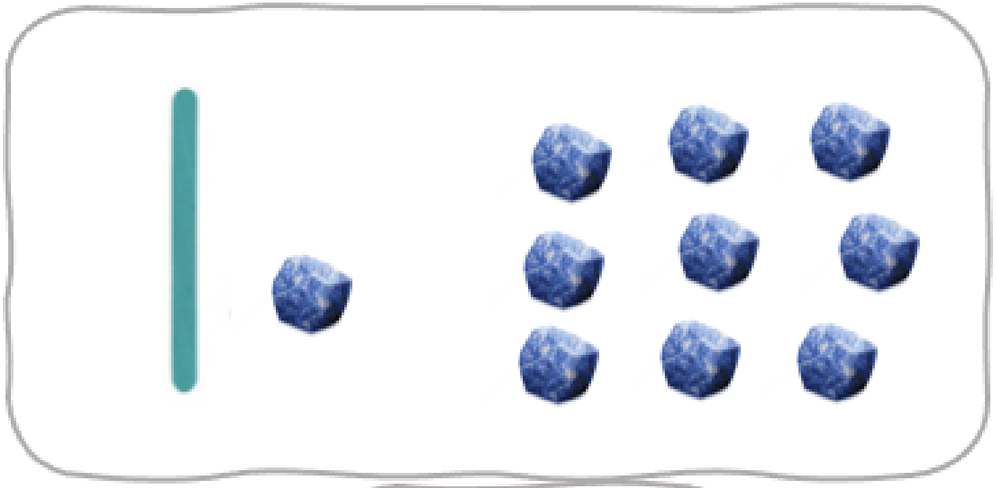

NOS GUSTARÍA SABER AHORA, CUÁNTO NOS HEMOS GASTADO ENTRE MI AMIGO JUAN Y YO

JUAN

REFRESCO
Y BOCATA

3 PAQUETES
DE ESPECIAS

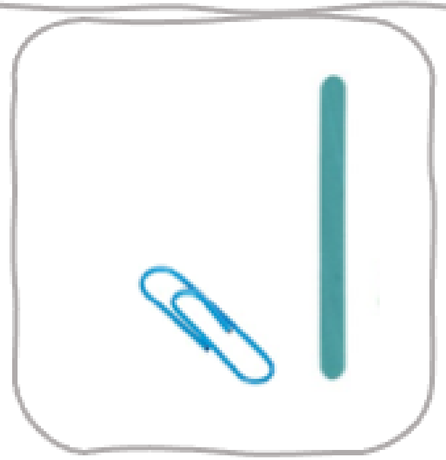

YO

CAMISETA

¿PUEDES EXPRESAR DICHA CANTIDAD DE VARIAS FORMAS? AHORA TRATAREMOS DE SUMAR ESTAS CANTIDADES DE USANDO ESTE NUEVO SISTEMA QUE HEMOS APRENDIDO HOY

SUMEMOS OTRAS CANTIDADES

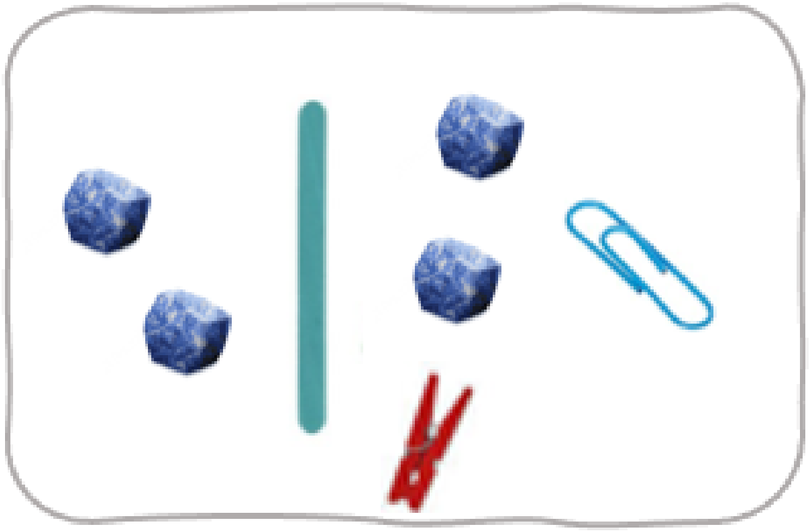

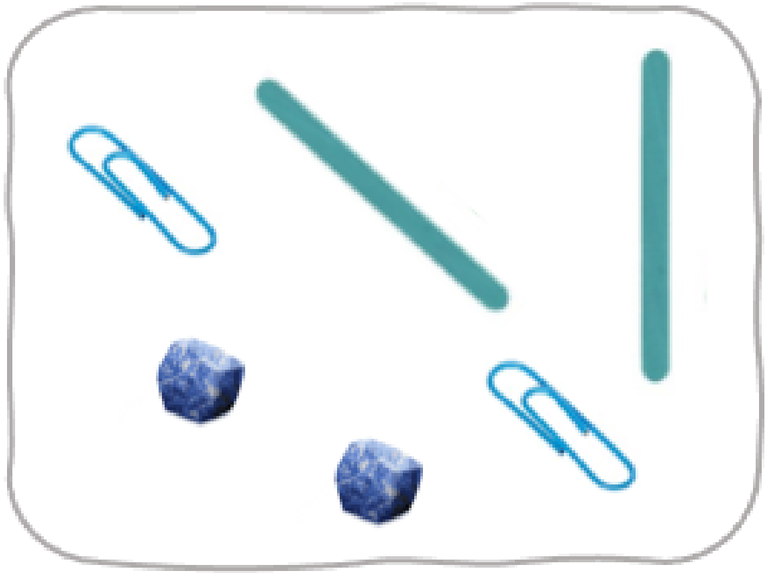

PAGAR CON ESTE NUEVO SISTEMA NOS SIGUE RESULTANDO COMPLICADO , ASÍ QUE QUEREMOS PAGAR "COMO SIEMPRE", CON EUROS.

DESPUÉS DE MUCHO INDAGAR Y HACERNOS ENTENDER CON EL DEPENDIENTE, DESCUBRIMOS QUE UNA PIEDRA EQUIVALE A UN EURO.

¿A QUÉ EQUIVALE UN PALO?¿Y UN CLIP? ¿Y UNA PINZA?

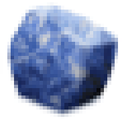 =1

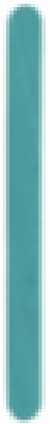 =3

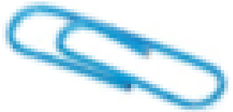 =9

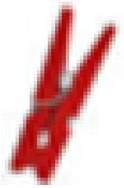 =27

BLOG: LAS MATES DE MARIEL

¿CUÁNTO COSTARÍA UN BOCATA?¿Y UN PAQUETE DE ESPECIAS?...

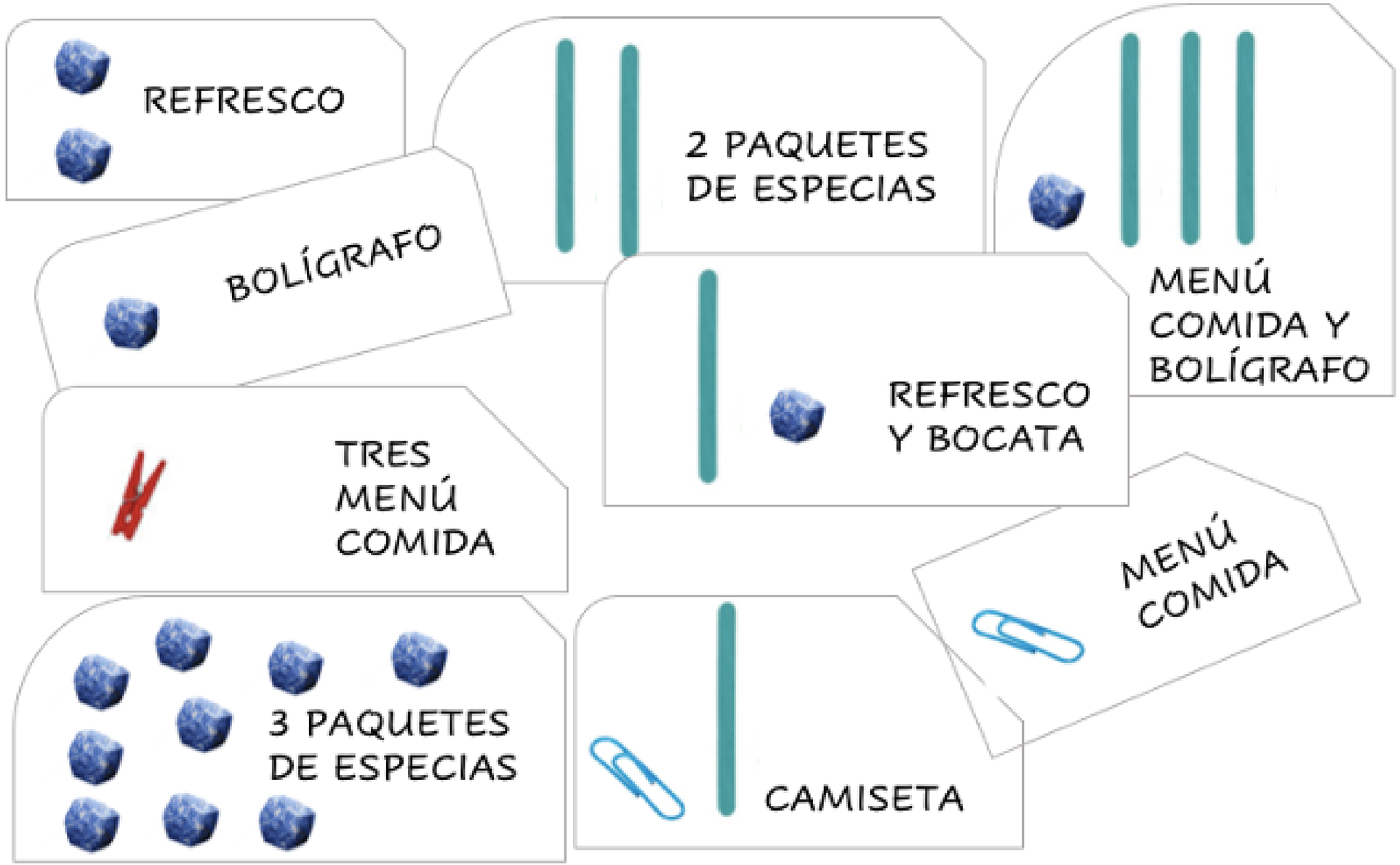

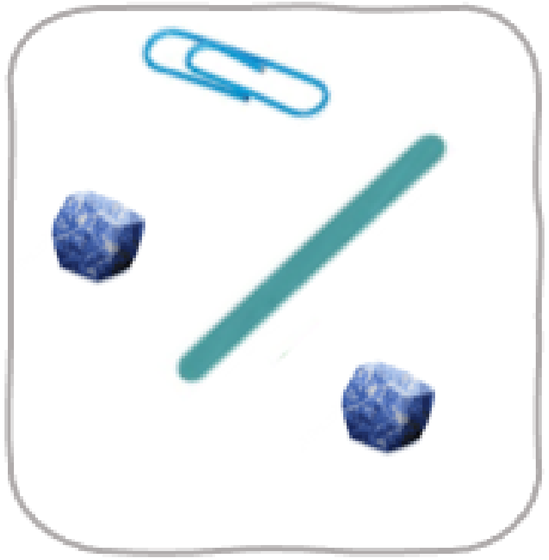

PIEDRAS	PALOS.	CLIPS.	PINZAS
2	1.	1.	0

$= 112_{M)}$

$2 \cdot 1 + 1 \cdot 3 + 1 \cdot 9$

2€. 3€ 9€

$= 14_{10)} = 14$

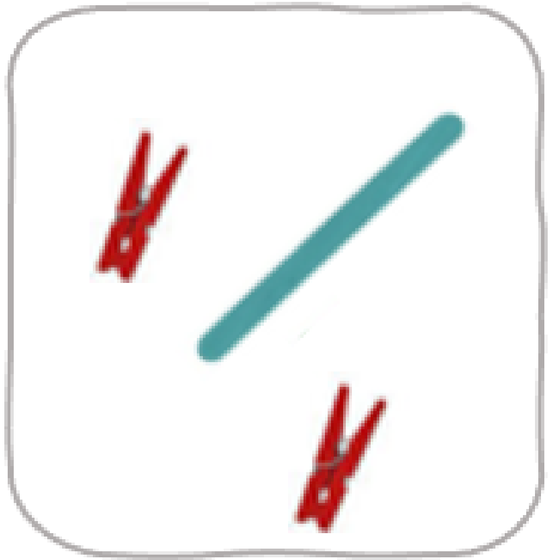

PIEDRAS	PALOS.	CLIPS.	PINZAS

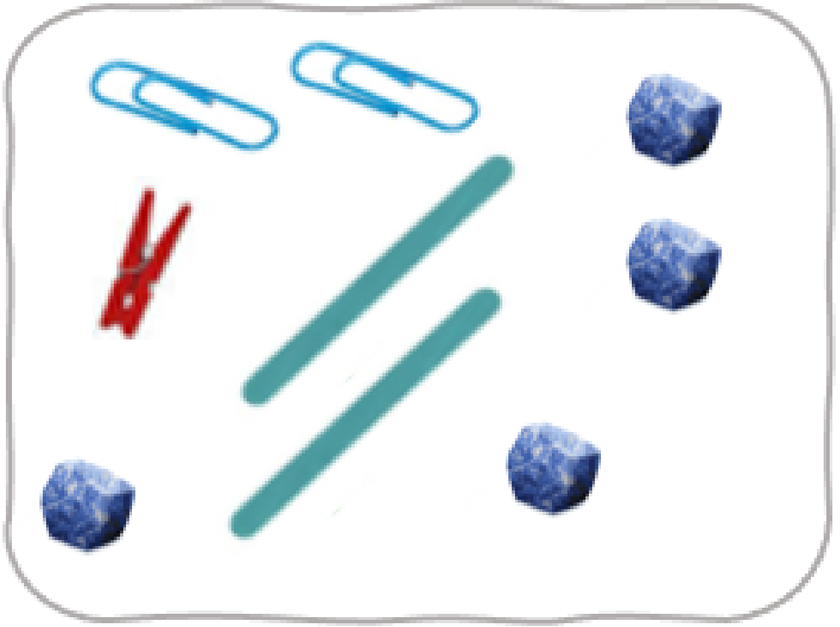

$122_{M)} + 201_{M)} =$

$100_{M)} + 12_{M)} =$

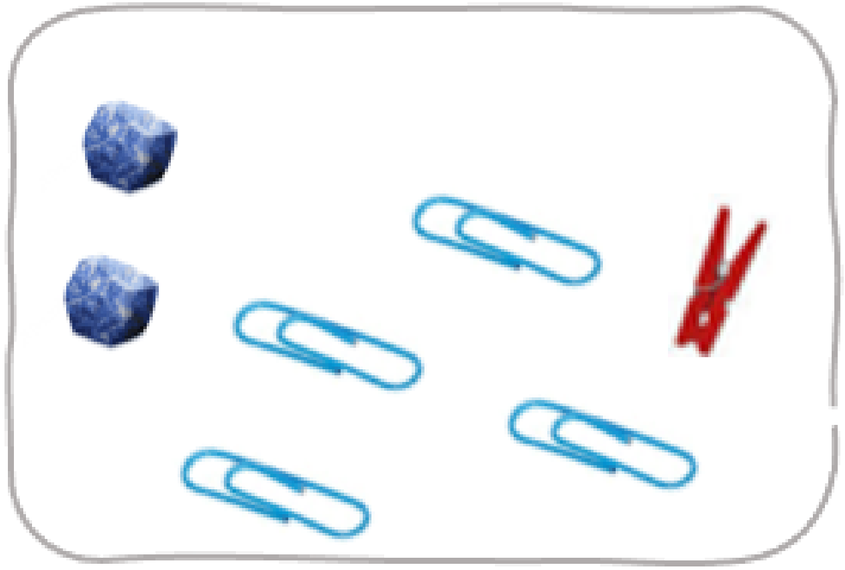

$10_{M)} + 20_{M)} =$

AHORA YA NO ES TAN DIFÍCIL SUMAR ESTOS NÚMEROS

$122_{10)}+201_{10)}=$

$100_{10)}+12_{10)}=$

$10_{10)}+20_{10)}=$

$222_{10)}+111_{10)}=$

¿PUEDES EXPLICAR LA ESTRATEGIA PARA SUMAR?

SI RECUERDAS AHORA COMO SUMAMOS HABITUALMENTE (BASE 10)

13 + 35 =

25 + 48 =

58 + 66 =

¿QUÉ TIENE EN COMÚN CON EL SISTEMA QUE HEMOS VISTO HASTA AHORA?

Las mates de Mariel
Las mates de Mariel